



じ ときと じ かん 時こくと 時間

と けい み こた 時計を見て 答えましょう！ (1)


ねん
年

くみ
組

なまえ
名前


つぎの 時間 は 何分 ですか。

1




こた
答え

2




こた
答え

3



こた
答え

4



こた
答え